BRAINYTOON

WEIHNACHTEN MATHE

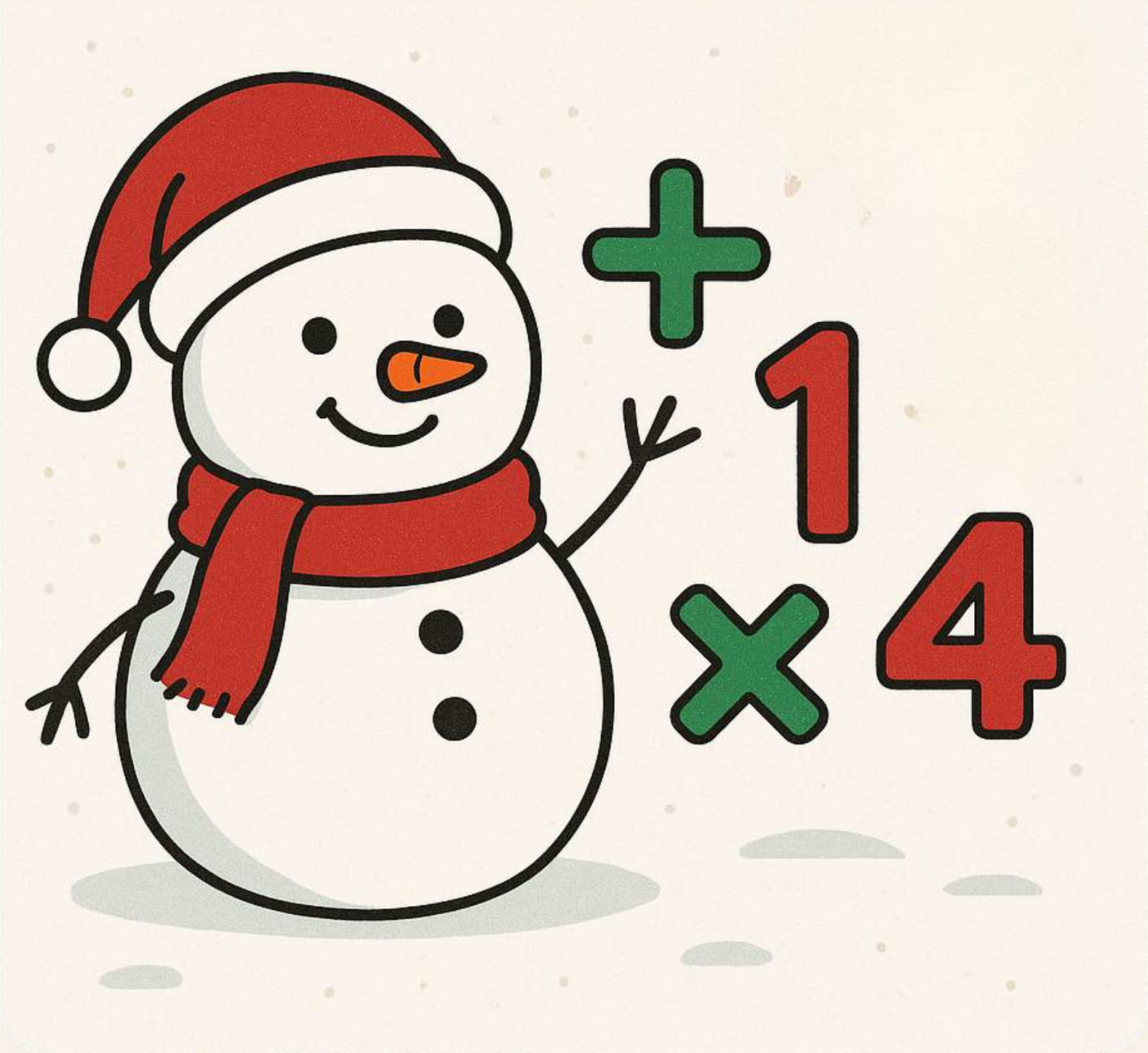

Besuchen Sie brainytoon für weitere Arbeitsblätter

BRAINYTOON

Weihnachten Punkte die Zahl

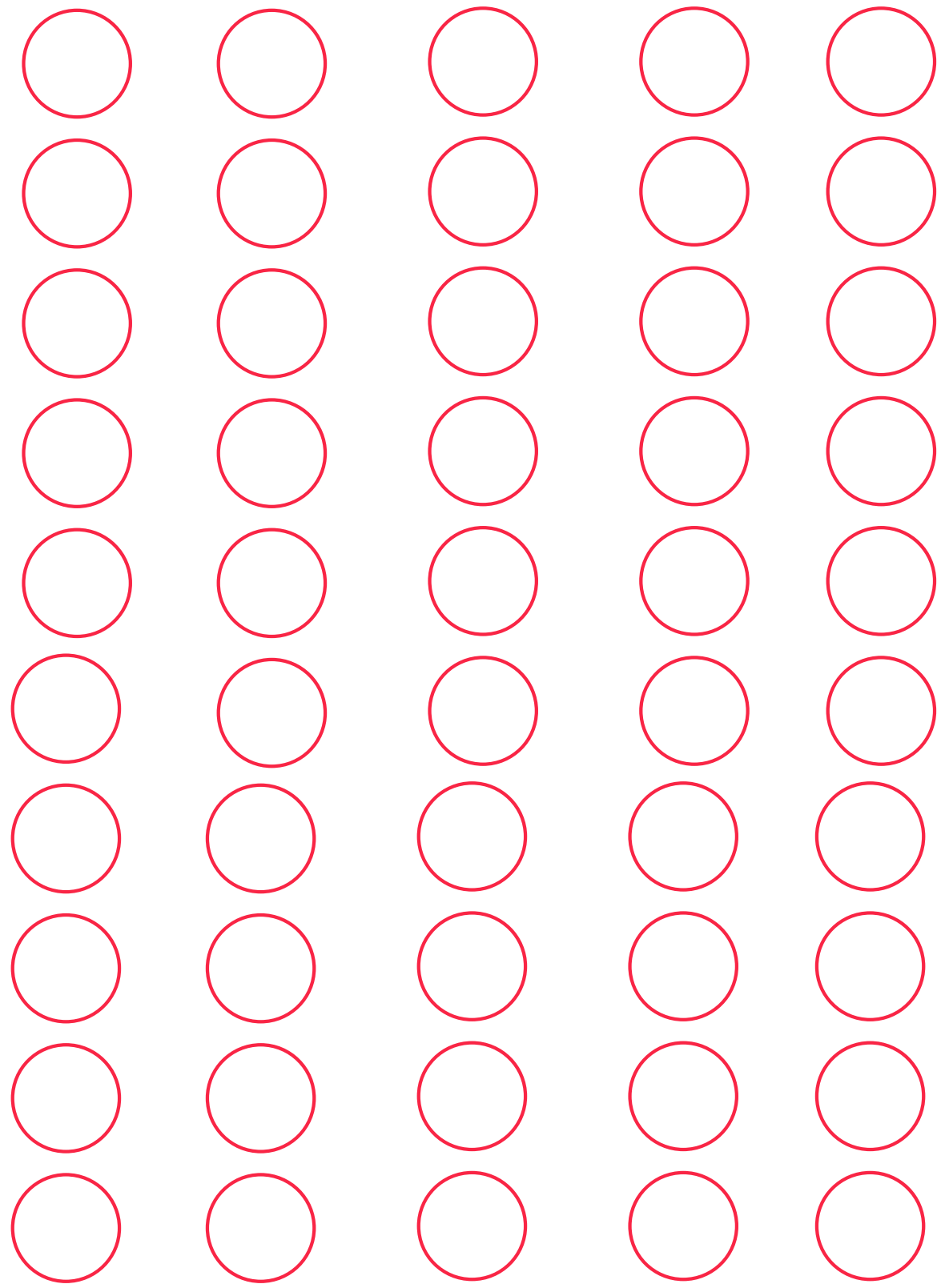

Markiere mit einem Punktmarker die Anzahl der Kreise, die zu jedem Weihnachtsartikel gehören.

9 1 4 8 7

Besuchen Sie brainytoon für weitere Arbeitsblätter

BRAINYTOON

WEIHNACHTS ZÄHLEN

Zähle die Anzahl der Bilder in jedem Kästchen und markiere die richtige Zahl.

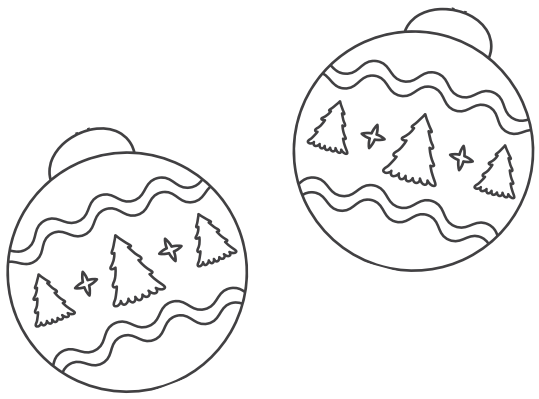

3 2 4

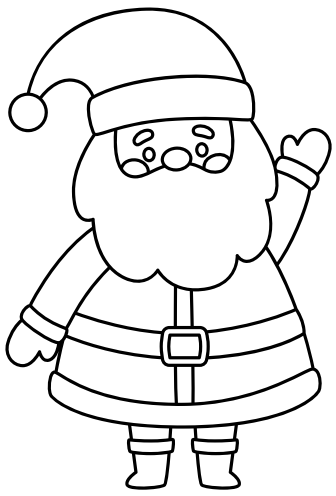

2 3 1

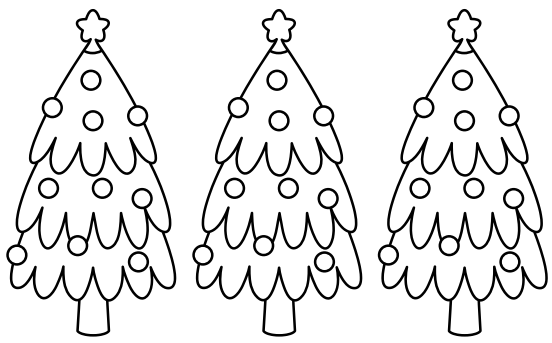

4 1 3

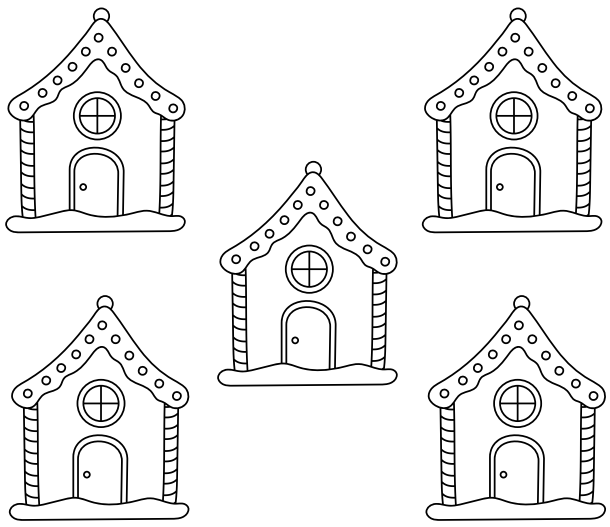

5 2 4

Besuchen Sie brainytoon für weitere Arbeitsblätter

BRAINYTOON

WEIHNACHTS ZÄHLEN

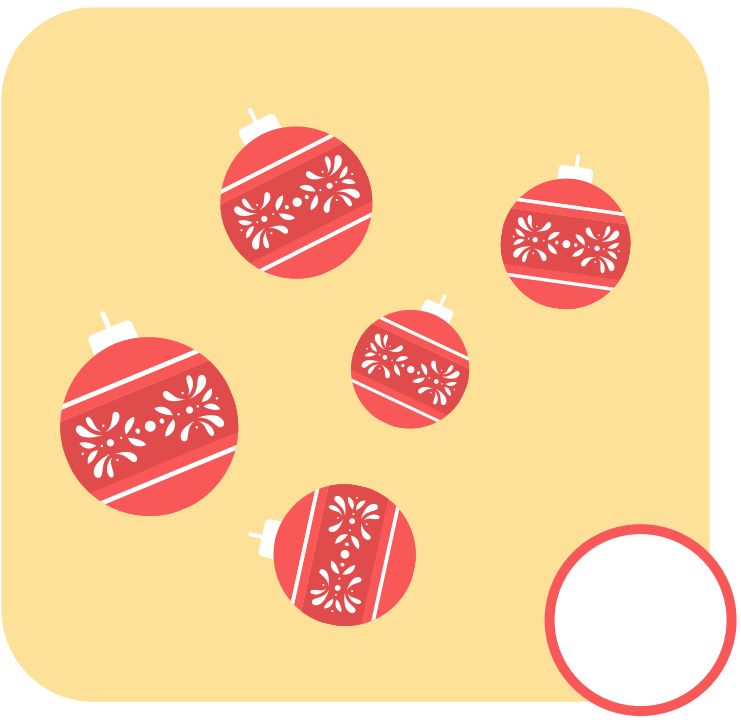

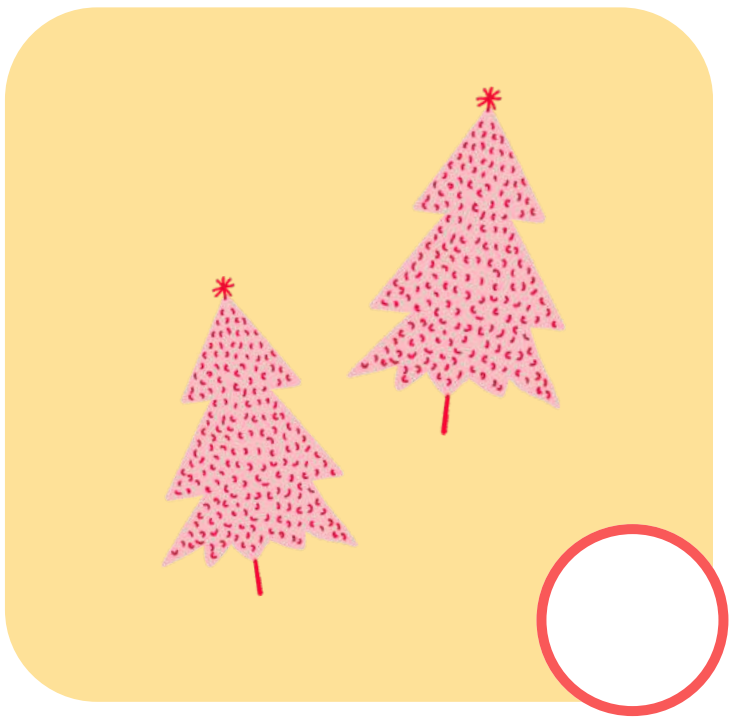

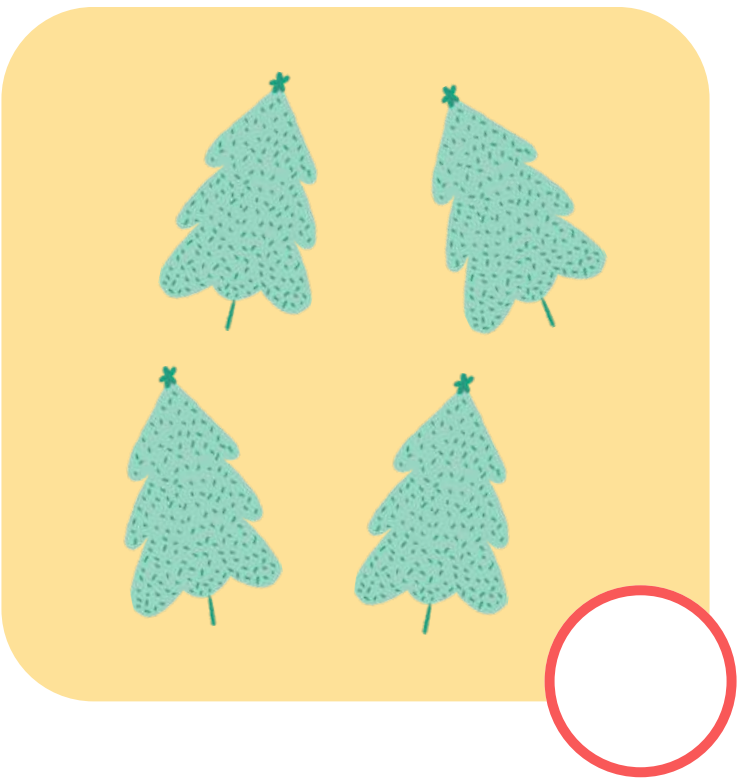

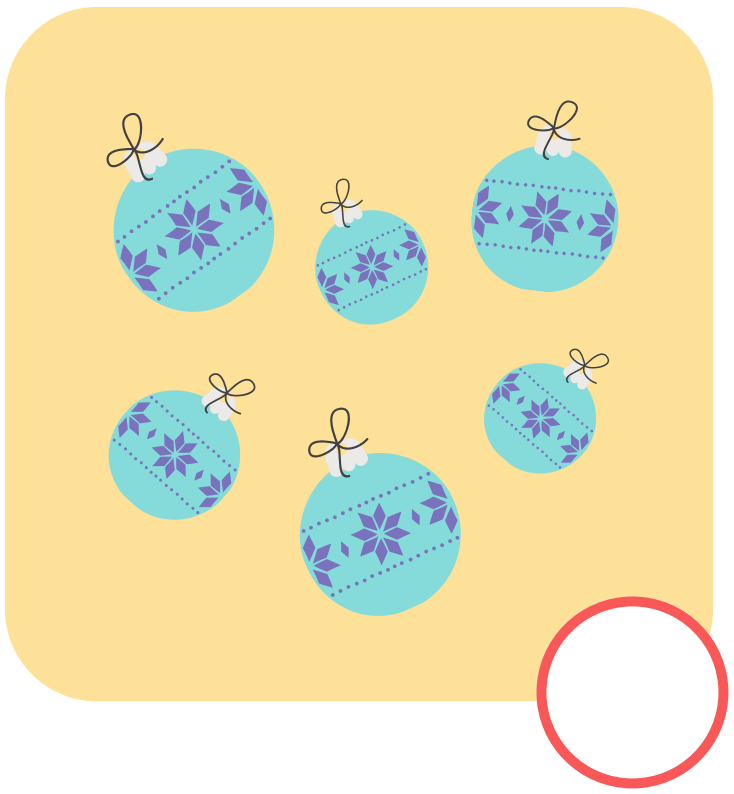

Zähle die Weihnachtsartikel und schreibe die Zahl in den Kreis.

Besuchen Sie brainytoon für weitere Arbeitsblätter

BRAINYTOON

WEIHNACHTS MATHEMATIK

Schreibe die fehlende Zahl
zwischen die beiden Zahlen.

3 ____ 5

6 ____ 8

2 ____ 4

5 ____ 7

7 ____ 9

Besuchen Sie brainytoon für weitere Arbeitsblätter

BRAINYTOON

WEIHNACHTS MATHEMATIK

Zähle die Weihnachtsartikel, addiere die Zahlen und schreibe das Ergebnis in das Kästchen.

5 + 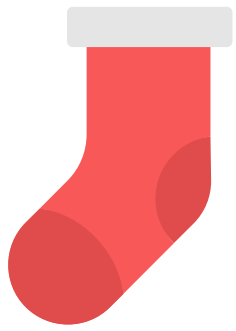	
8 + 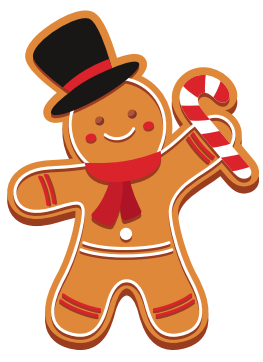	
3 + 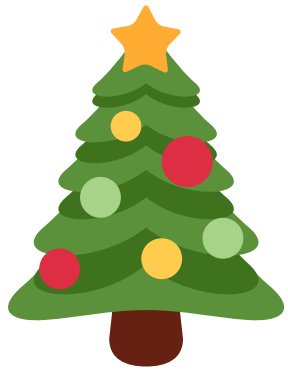	
2 + 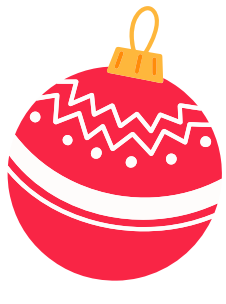	

Besuchen Sie brainytoon für weitere Arbeitsblätter